espol Escuela Superior Politécnica del Litoral

FACULTAD DE ARTE, DISEÑO Y COMUNICACIÓN AUDIOVISUAL
EXAMEN DE MEJORAMIENTO. Dibujo I - 2019

APELLIDOS Y NOMBRES: _____ **FECHA:** / /

COMPROMISO DE HONOR
Como estudiante de ESPOL me comprometo a combatir la mediocridad y a actuar con honestidad; por eso no copio ni dejo copiar.

_____
Firma de compromiso del estudiante.

No olviden escribir sus nombres y apellidos o su evaluación no tendrá validez. Por favor lea el compromiso de honor y firmelo inmediatamente antes de empezar con el examen. No se admiten cambios en la respuesta con corrector, tachones o borrones. El examen tiene una valoración de 100 ptos.

1)

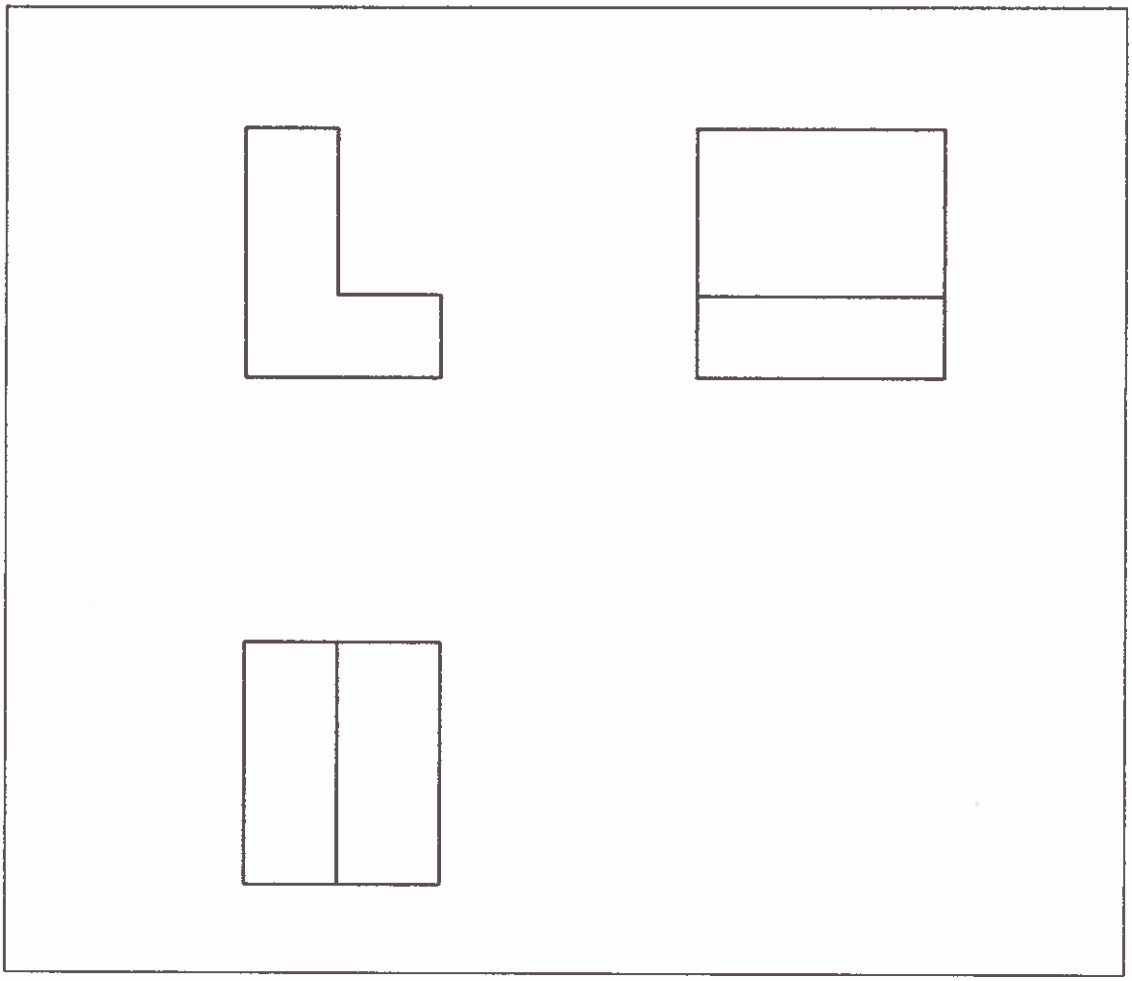

Ubicar las acotaciones necesarias: (5 puntos)

2) **Dibujar las perspectivas de la figura del ejercicio anterior: (30 puntos)**

- **Perspectiva caballera.**

- **Perspectiva isométrica.**

- **Perspectiva cónica, vista serena.**

3) **Nombrar y dibujar los cuatros vistas cónicas: (20 puntos)**

- **Vista de** _____

- **Vista de** _____

- **Vista de** _____

- **Vista de** _____

4) Realice el dibujo (sólo área o recuadro) una puerta de las siguientes medidas:

2 metros de ancho por 5 metros de alto con sus respectivas acotaciones y la escala correspondientes.

UTILIZAR ÚNICAMENTE EL ESPACIO ABAJO DE LA PREGUNTA. (25 puntos)

Dibujo (6 puntos)
Cálculo (15 puntos)
Escala __:__ (4 puntos)

5) Escribir el nombre y cómo se representan los tipos de escalas que existen. (25 puntos)

A. _____ _____

B. _____ _____

C. _____ _____