1.

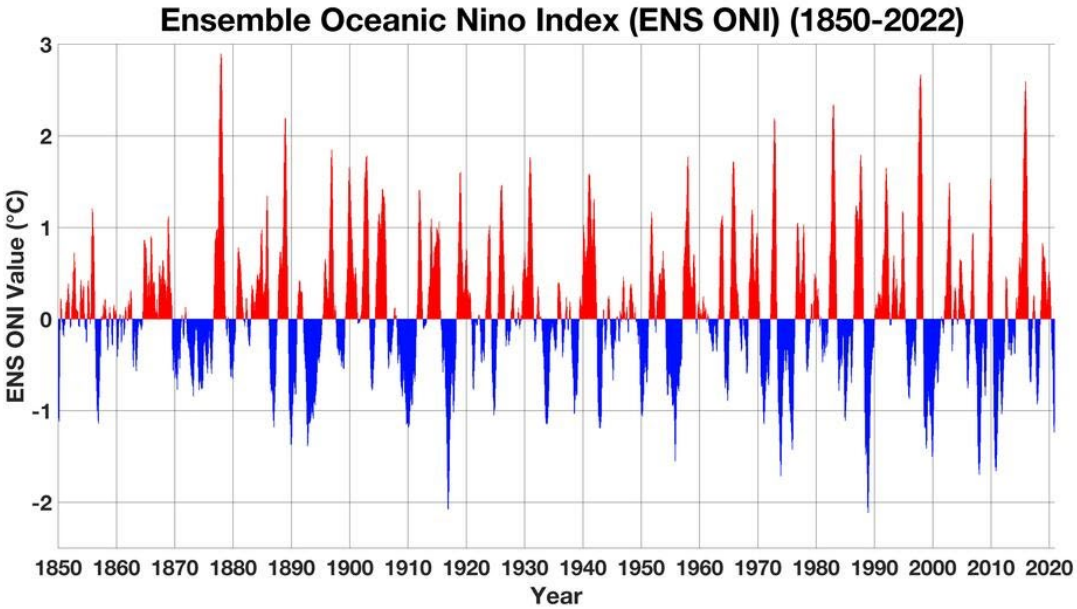

En el siguiente gráfico, identifique (señale) Eventos La Niña/El Niño. Describa (al menos 2) que características meteorológicas observamos en Salinas o Portoviejo durante este tipo de eventos.

2. ¿Qué es el cambio climático? De <u>dos</u> ejemplos de sus efectos en Meteorología

3.

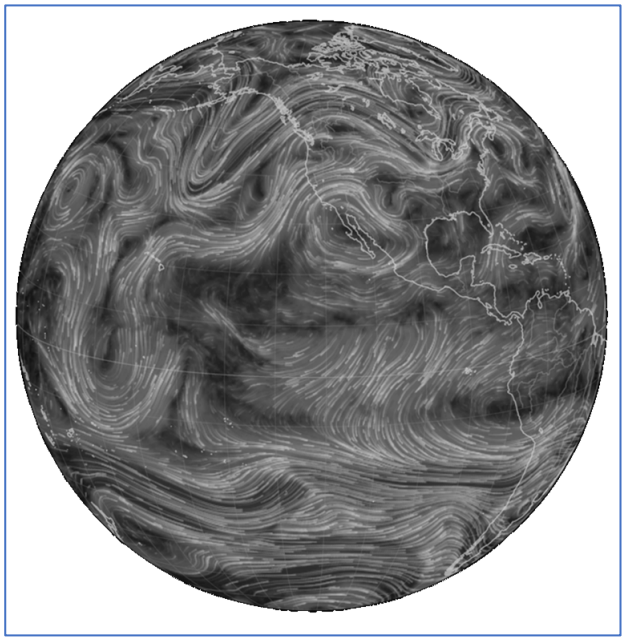

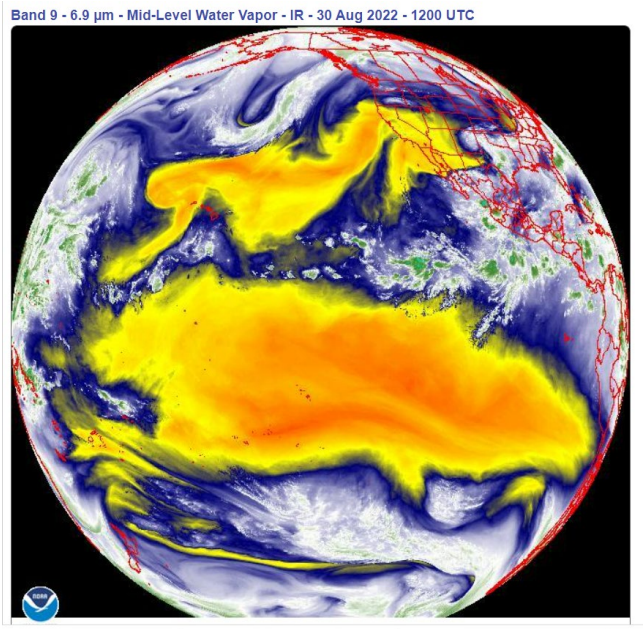

Identifique (flecha/símbolo y nombre/descripción) 2 procesos atmosféricos en las siguientes imágenes de Earth Null School y GOES:

4. ¿Por qué tenemos estaciones en Ecuador?

5. ¿Qué es la oscilación Madden Julian?